MATERIAL DE APRENDIZAJE - PAPAS, HOGAR Y ESCUELA

inicial tres años

Lógico Matemática

Cuadernillo

3

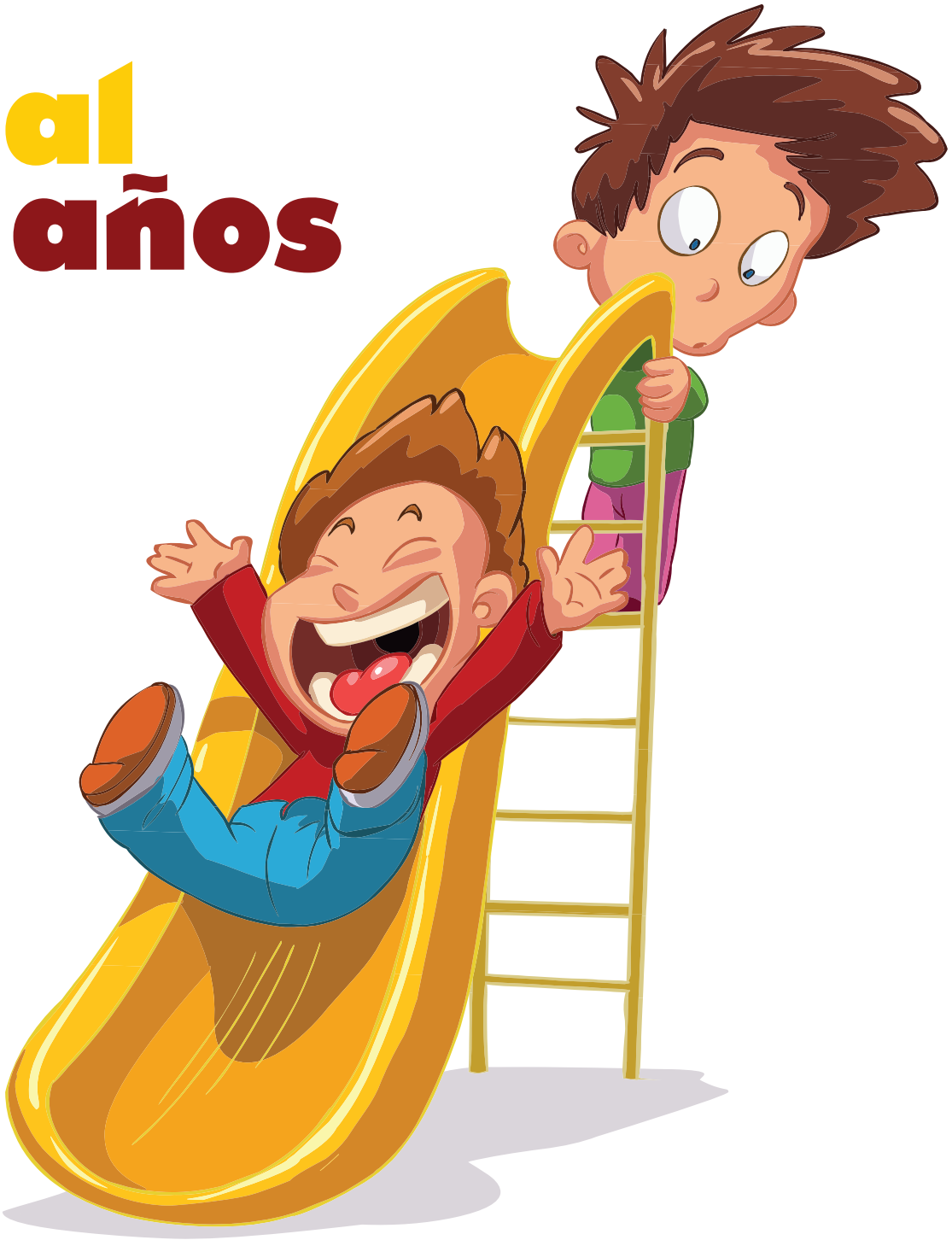

Ficha para inicial - 3 años

Autor: Jenniffer Germosen

Fecha:

Cardinales: Primero - último

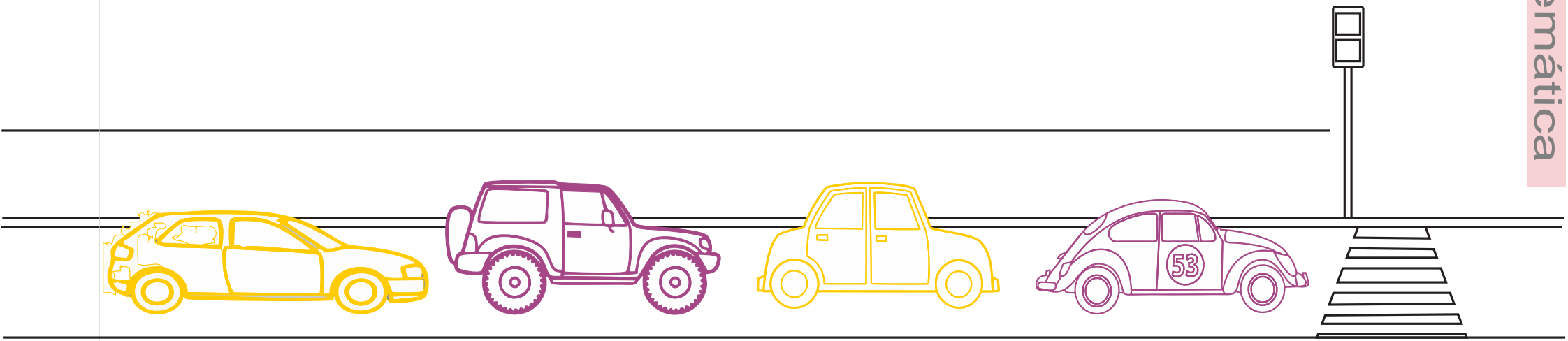

Encierra con crayola roja al auto que está primero y con crayola azul al que está último.

©Copyright www.materialdeaprendizaje.com

Ficha para inicial - 3 años

Autor: Jenniffer Germosen

Fecha:

Cardinales: Primero - último

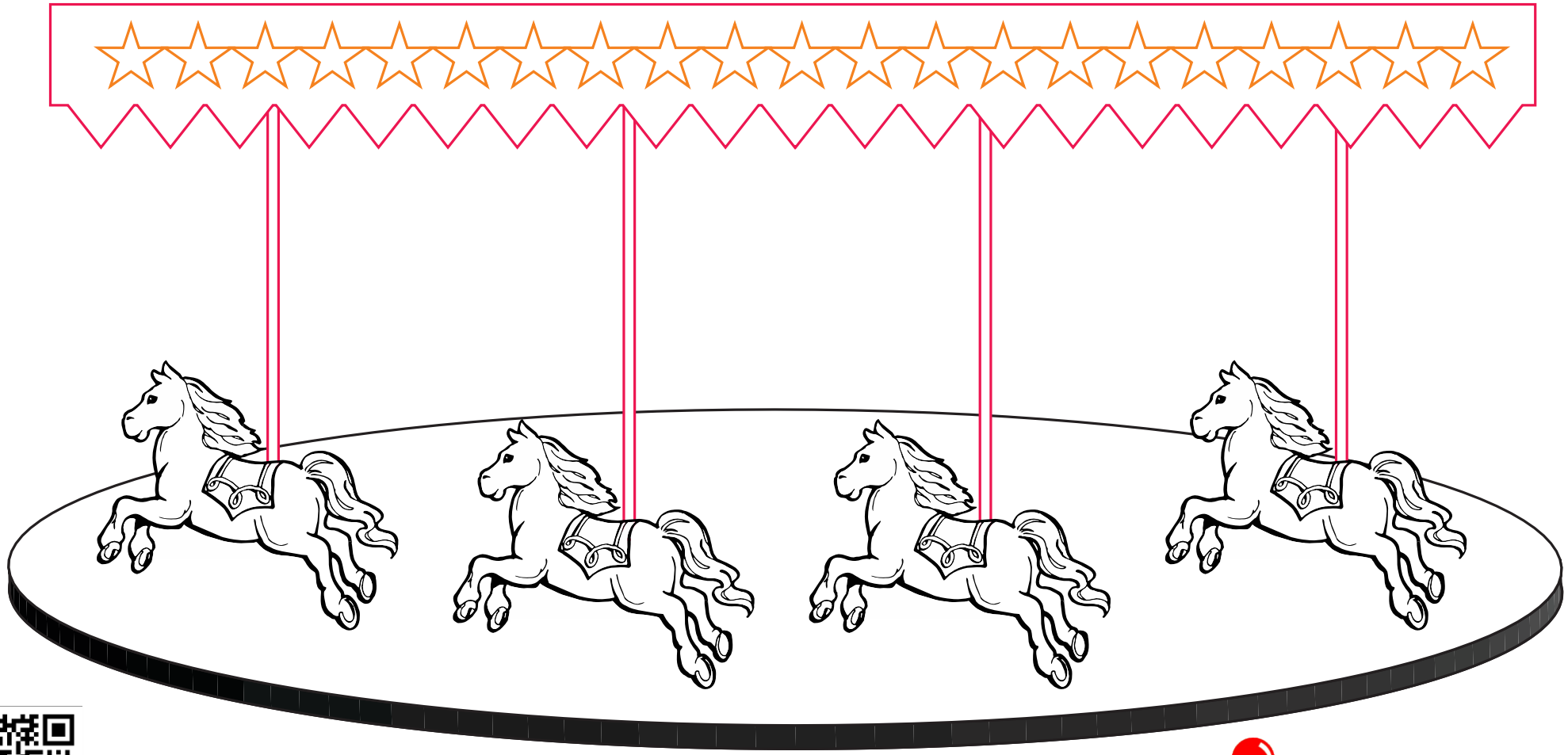

Encierra al caballo que está primero en el carrusel y colorea al que está último.

©Copyright www.materialdeaprendizaje.com

Ficha para inicial - 3 años

Autor: Jenniffer Germosen

Fecha:

El número 1

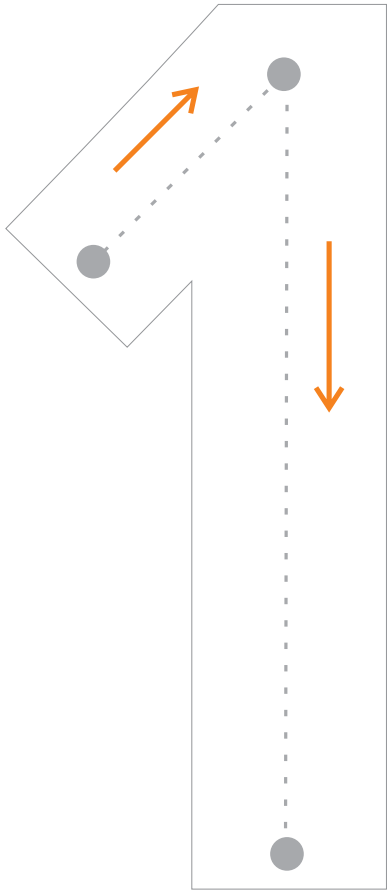

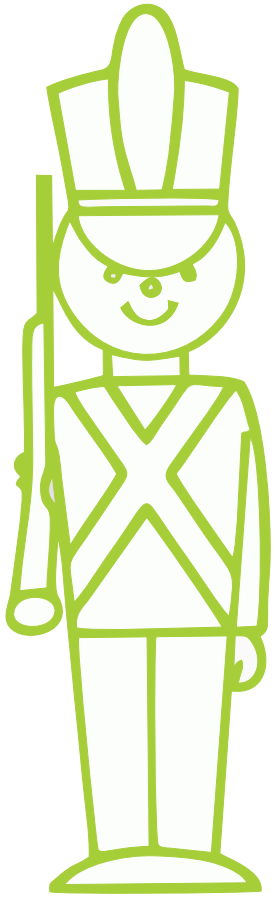

Punza el recorrido del trazo del número 1. Colorea el elemento que corresponde a ese número.

©Copyright www.materialdeaprendizaje.com

Ficha para inicial - 3 años

Autor: Jenniffer Germosen

Fecha:

Conteo del número 1

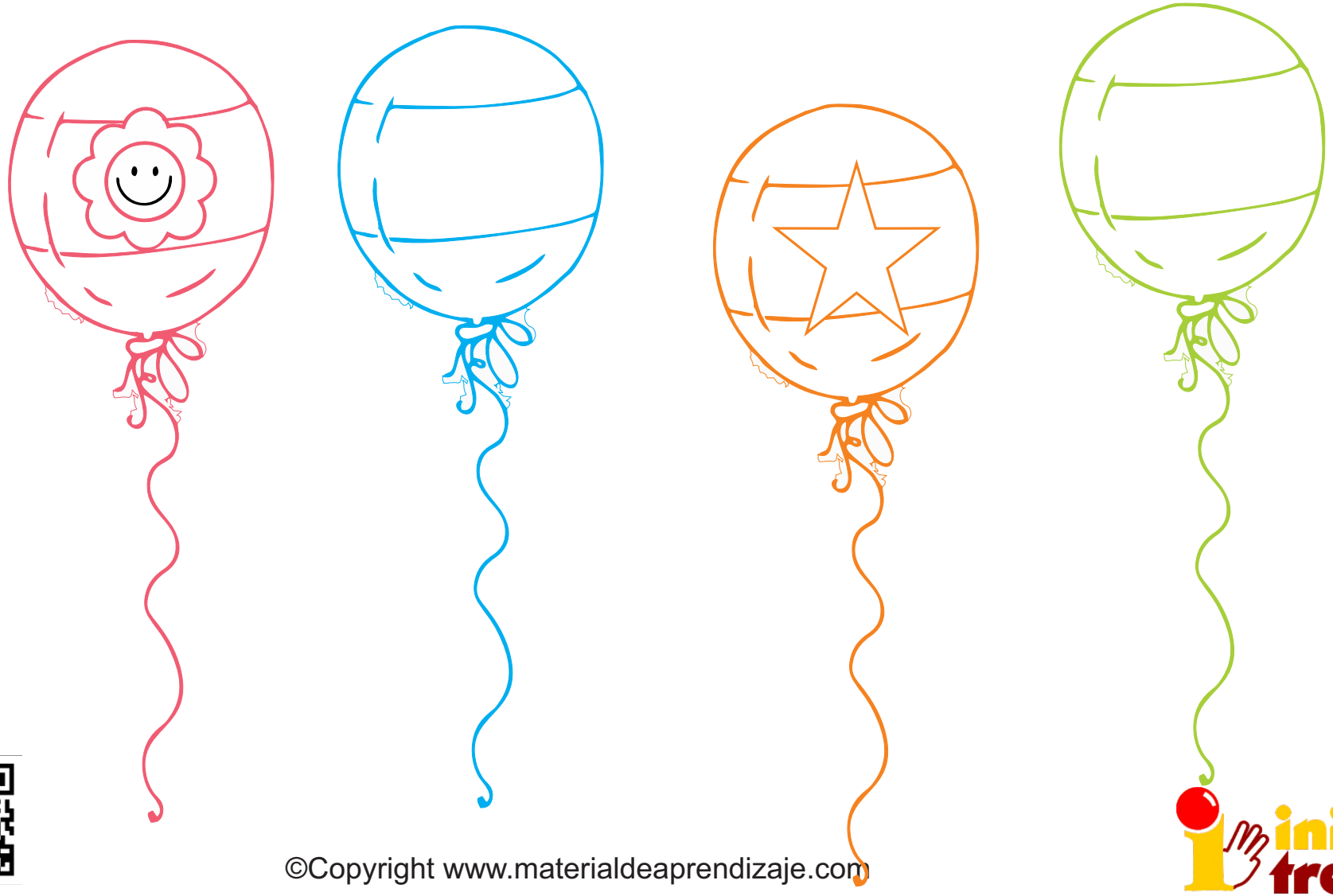

Colorea los globos que tengan un dibujo.

©Copyright www.materialdeaprendizaje.com

inicial tres años

Ficha para inicial - 3 años

Autor: Jenniffer Germosen

Fecha:

El número 2

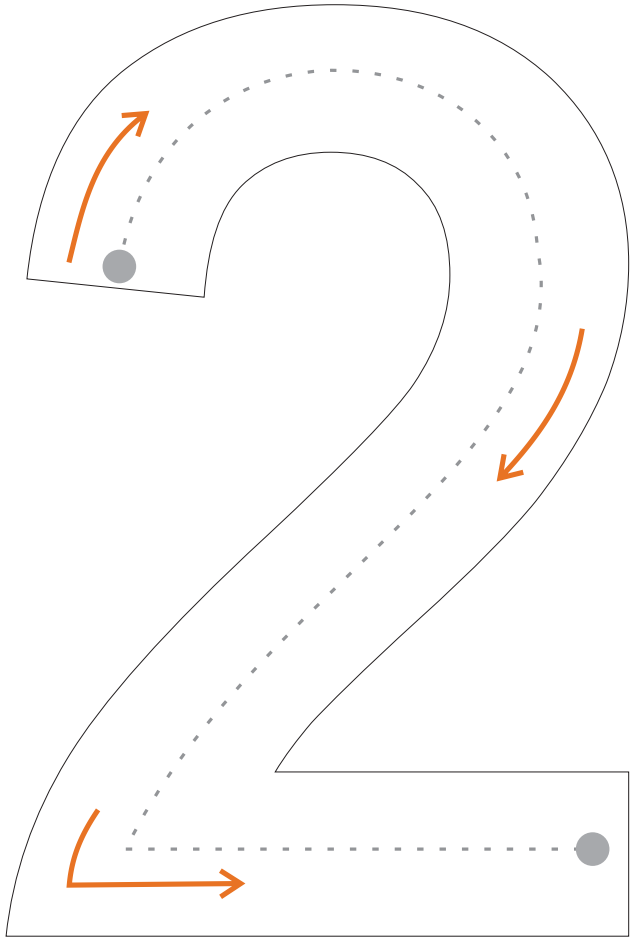

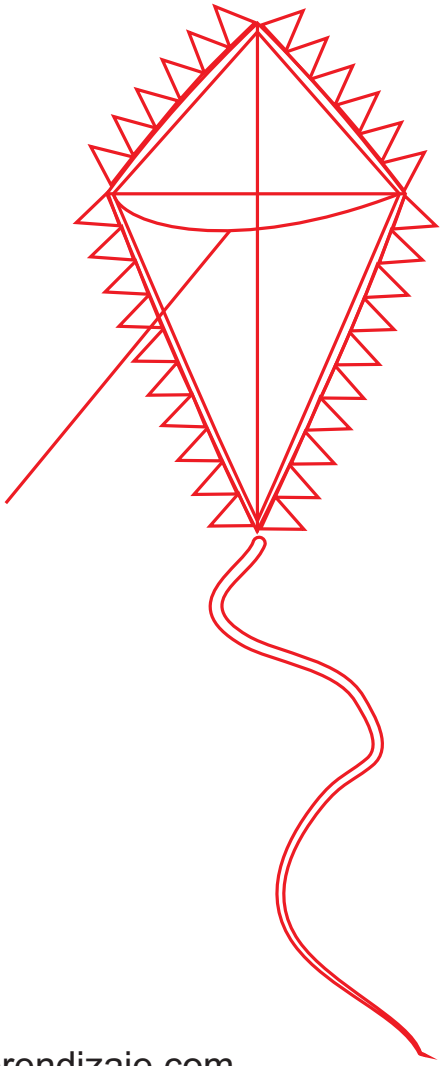

Punza el recorrido del número 2. Luego, pega el recortable de la imagen que falta para completar la cantidad y luego colorea el dibujo.

©Copyright www.materialdeaprendizaje.com

Recortable de la ficha el número 2

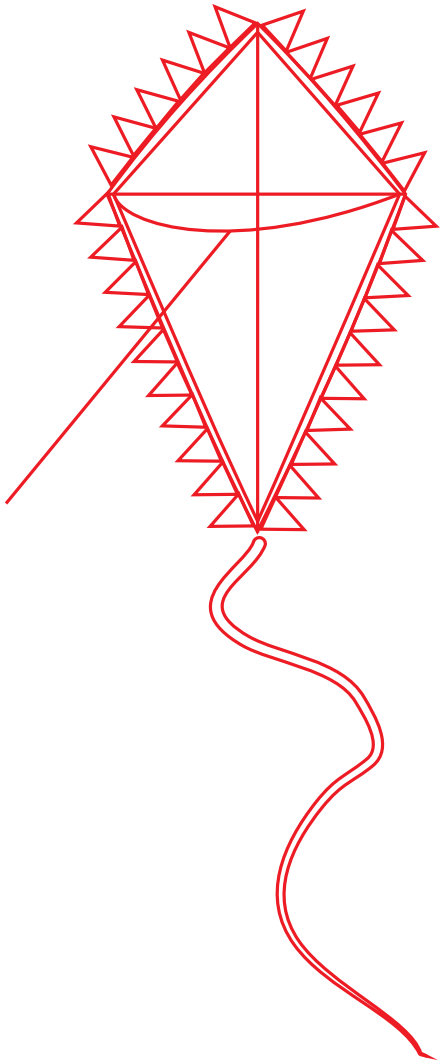

Ficha para inicial - 3 años

Autor: Jenniffer Germosen

Fecha:

Conteo del número 2

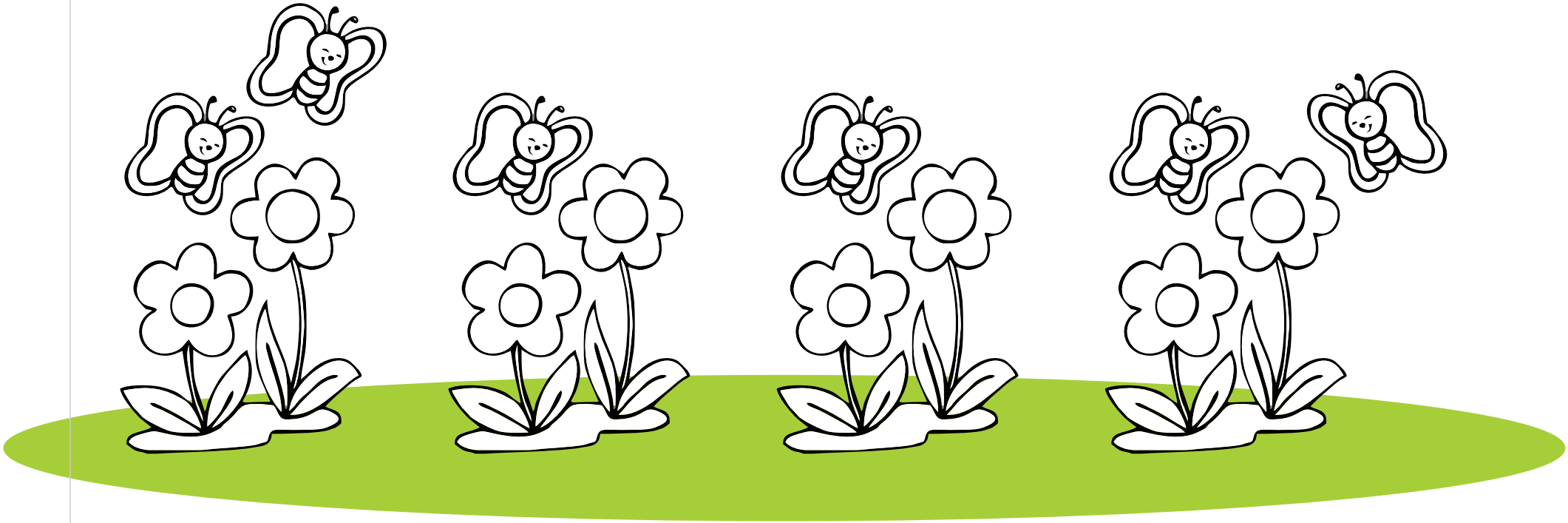

Colorea las flores que tienen 2 mariposas.

©Copyright www.materialdeaprendizaje.com

inicial tres años

Ficha para inicial - 3 años

Autor: Jenniffer Germosen

Fecha:

El número 3

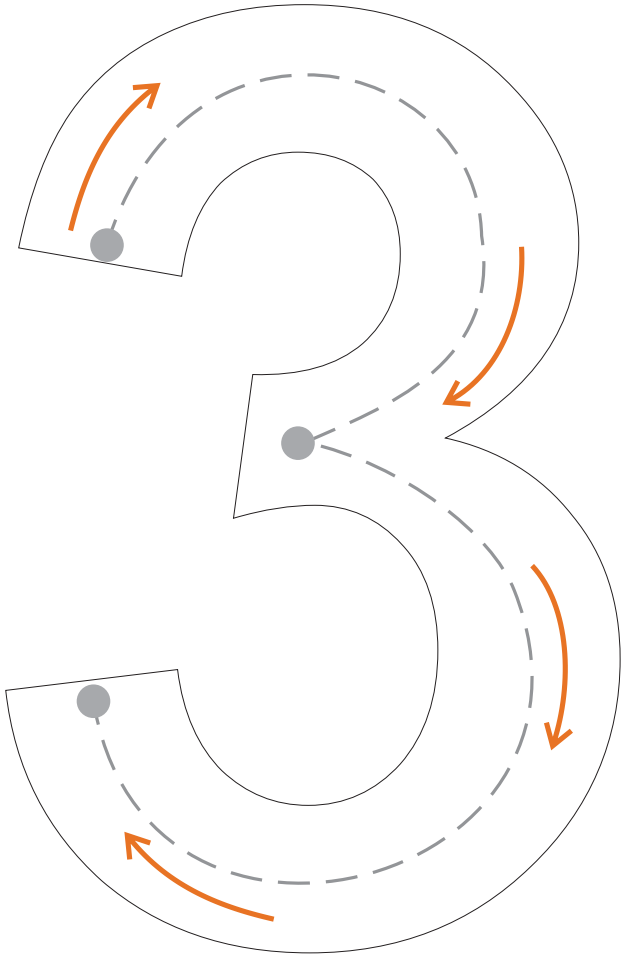

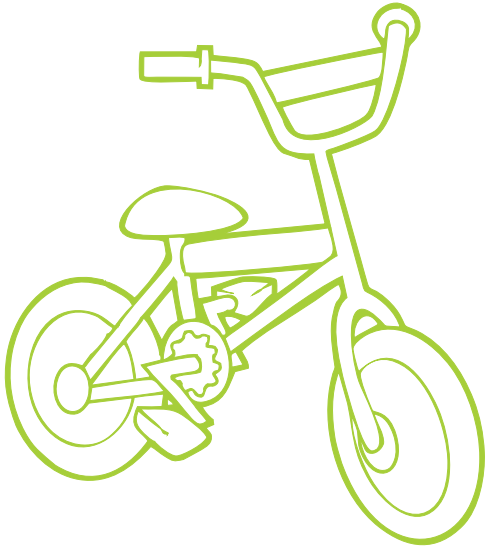

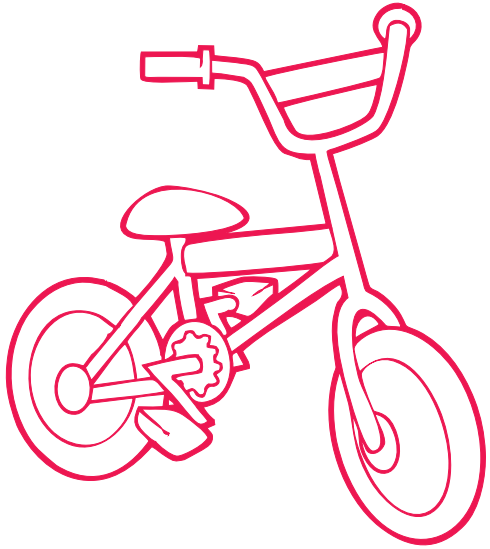

Delinea el recorrido del número 3. Luego, recorta y pega la bicicleta que falta para completar la cantidad que corresponde.

©Copyright www.materialdeaprendizaje.com

Recortable de la ficha el número 3

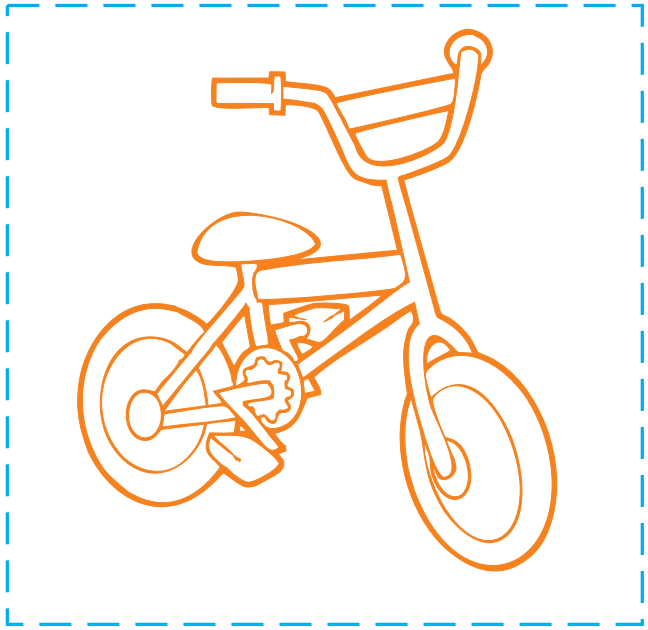

Ficha para inicial - 3 años

Autor: Jenniffer Germosen

Fecha:

Conteo del número 3

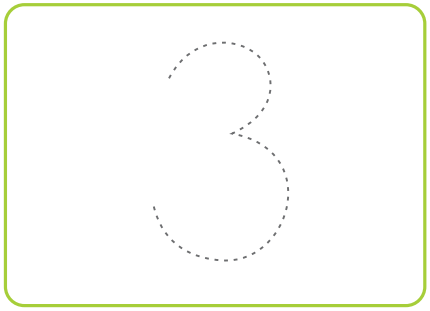

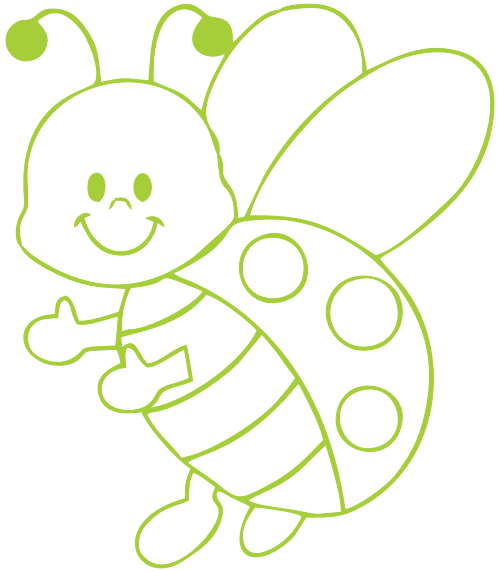

¿Cuántas mariquita son?

¿Cuántos círculos tiene la mariquita?

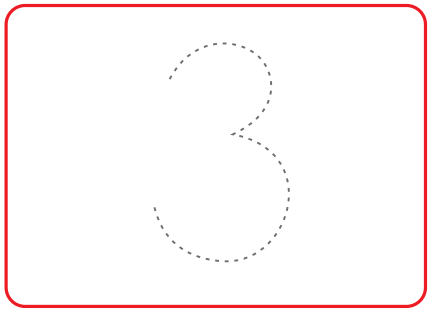

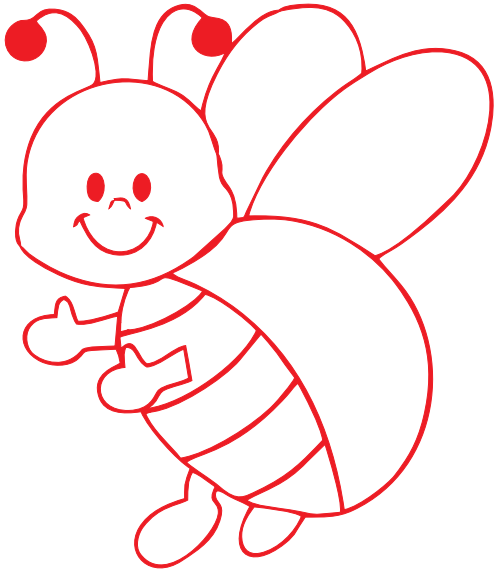

Completa los que faltan y colorealos de rojo.

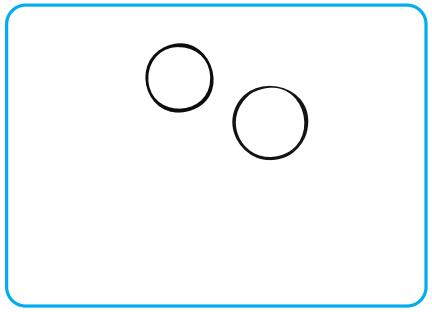

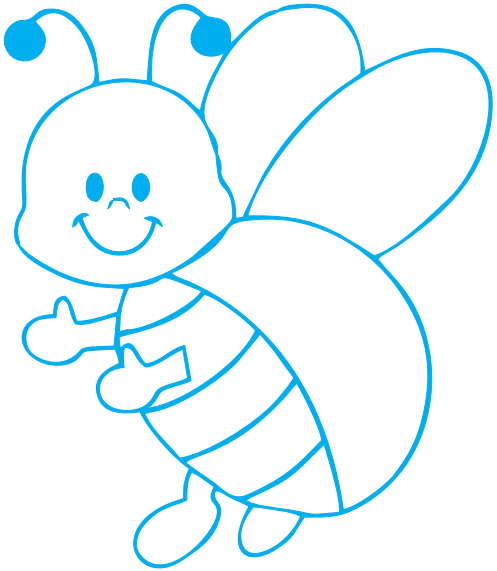

Lógico matemática

©Copyright www.materialdeaprendizaje.com

inicial tres años

Ficha para inicial - 3 años

Autor: Jenniffer Germosen

Fecha:

Formación de cantidades del 1 al 3

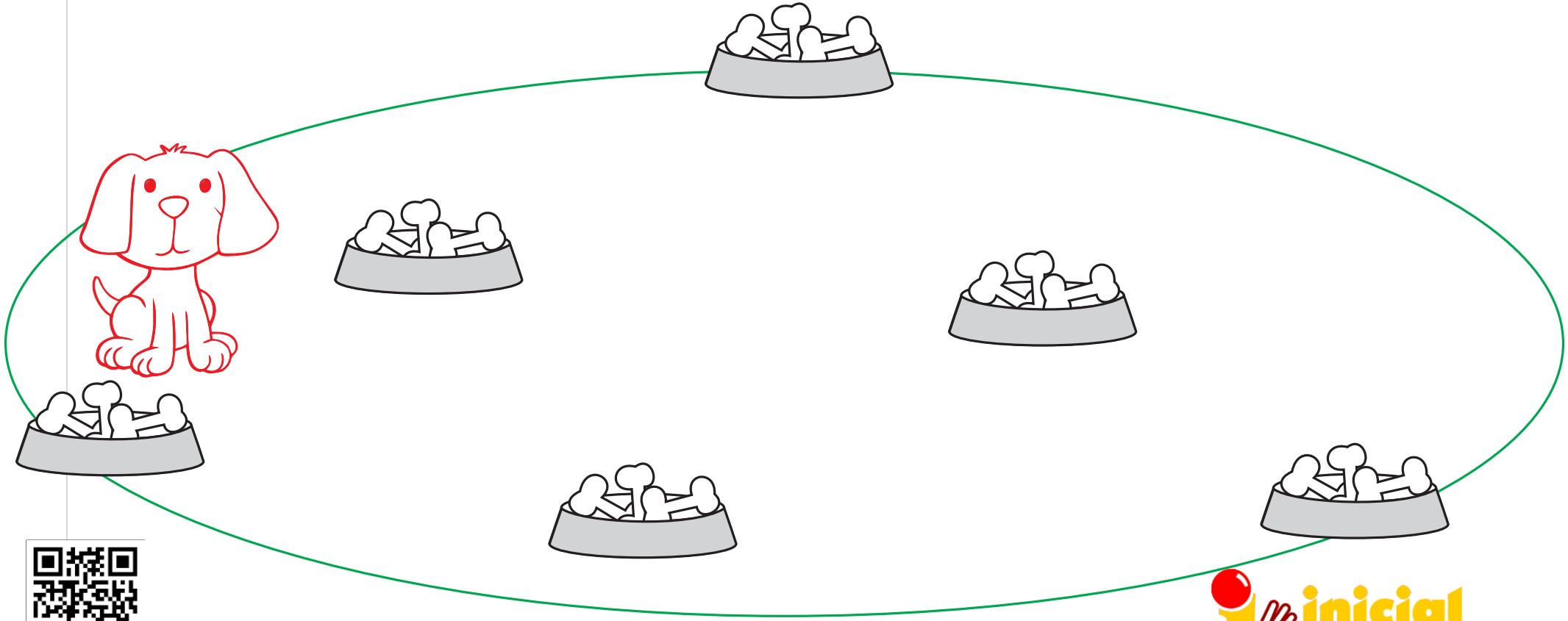

Recorta y pega un perrito al lado de cada plato. Luego, enciérralos en grupos de tres.

©Copyright www.materialdeaprendizaje.com

inicial tres años

Recortable de la ficha formación de cantidades del 1 al 3

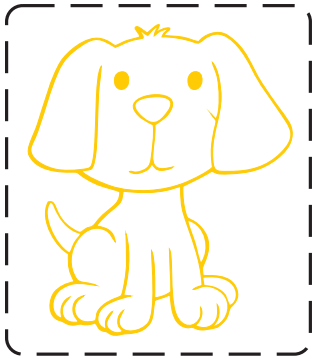

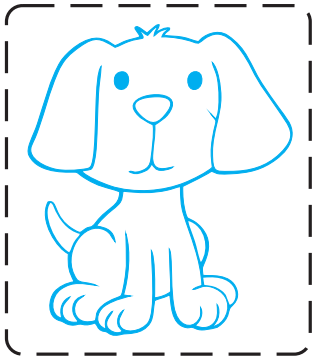

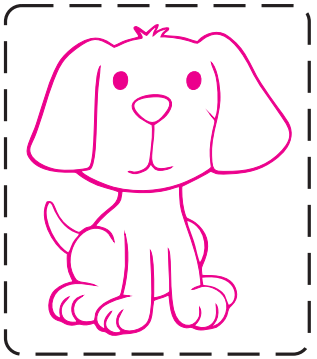

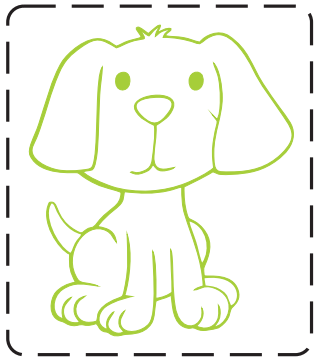

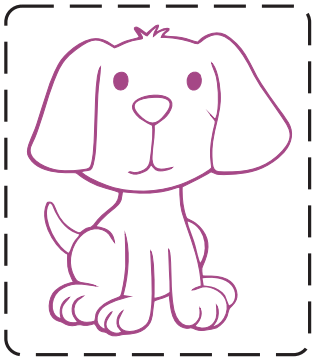

Ficha para inicial - 3 años

Autor: Jenniffer Germosen

Fecha:

El número 4

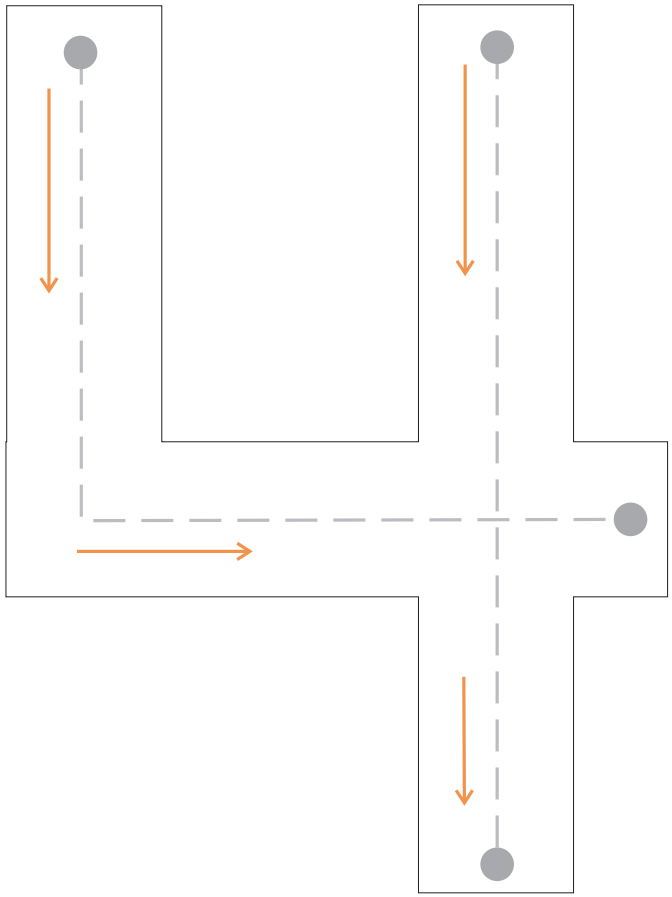

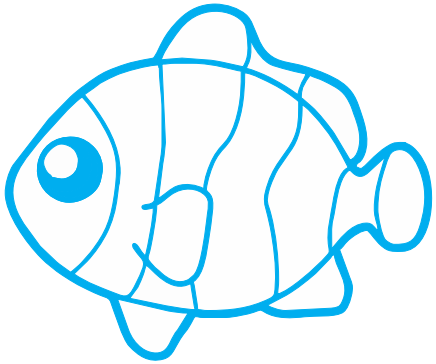

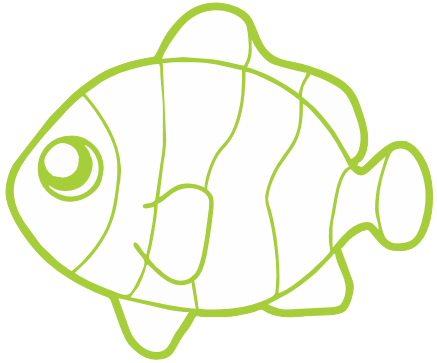

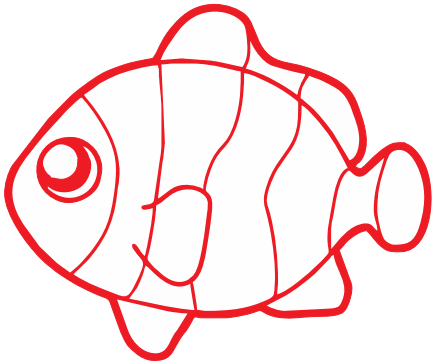

Delinea el número 4. Luego, recorta y pega el pez que falta para completar la cantidad que corresponde.

©Copyright www.materialdeaprendizaje.com

inicial tres años

Recortable de la ficha el número 4

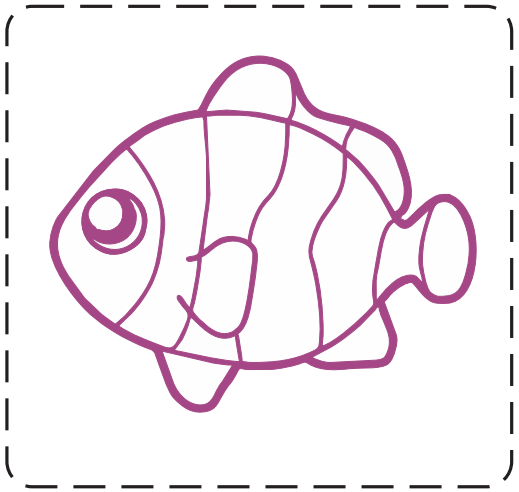

Ficha para inicial - 3 años

Autor: Jenniffer Germosen

Fecha:

Conteo de el número 4

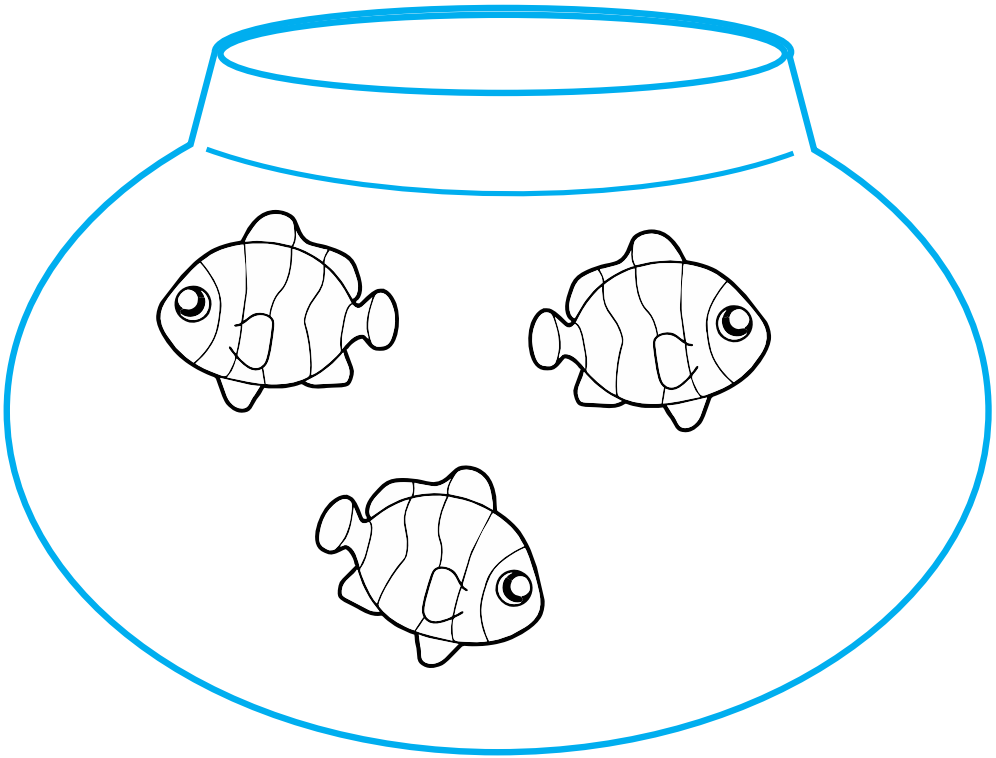

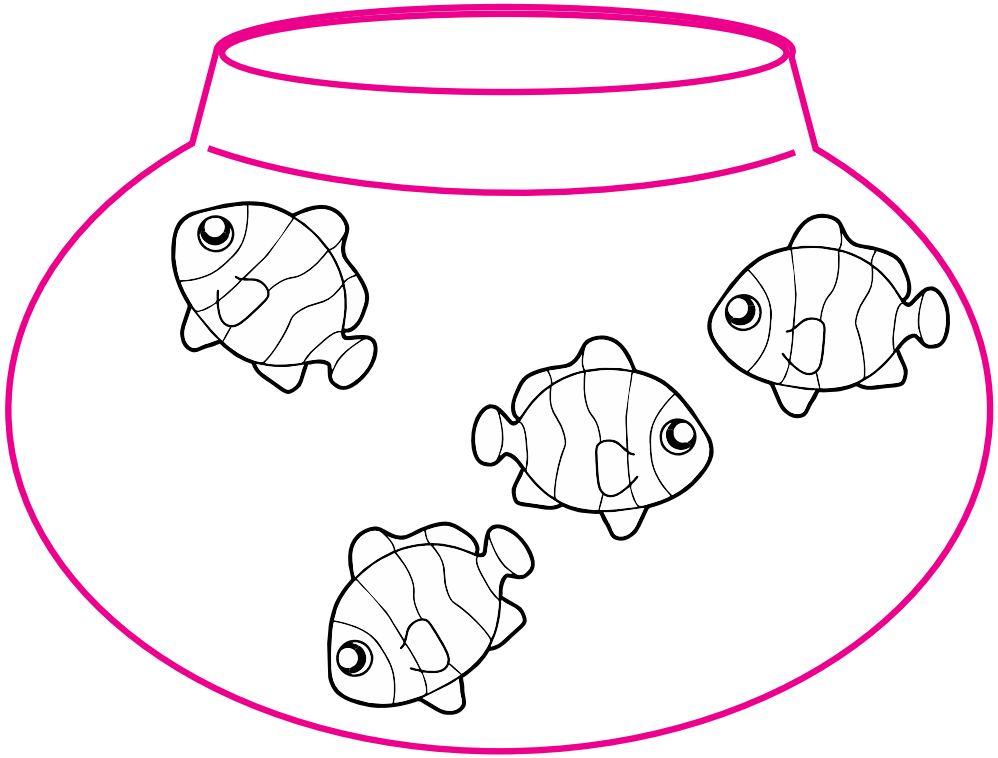

Cuenta la cantidad de peces que hay en cada pecera. Luego, colorea el grupo que tiene 4 peces.

©Copyright www.materialdeaprendizaje.com

Ficha para inicial - 3 años

Autor: Jenniffer Germosen

Fecha:

El número 5

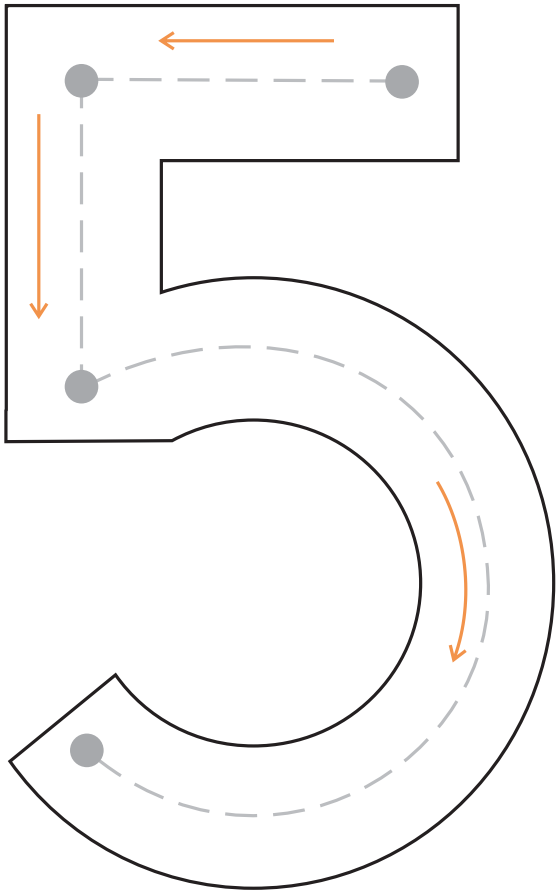

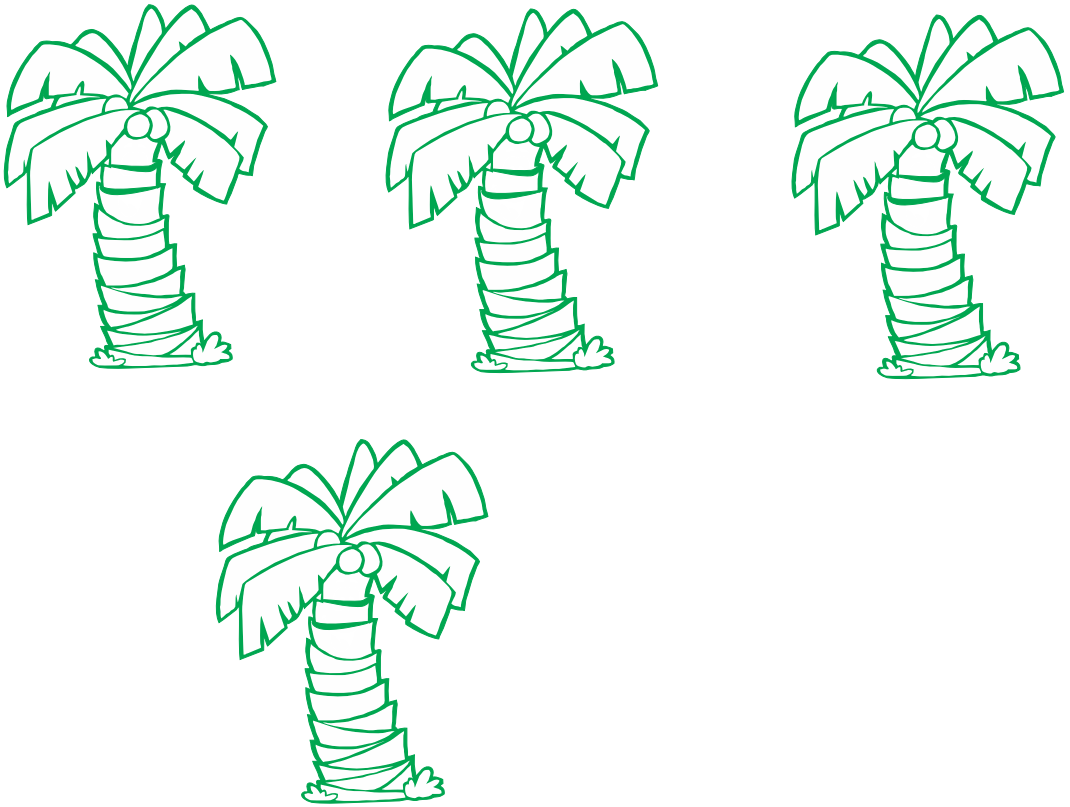

Delínea con un hisopo el recorrido de el número 5. Luego, dibuja la palmera que falta para completar 5.

©Copyright www.materialdeaprendizaje.com

Ficha para inicial - 3 años

Autor: Jenniffer Germosen

Fecha:

Conteo de el número 5

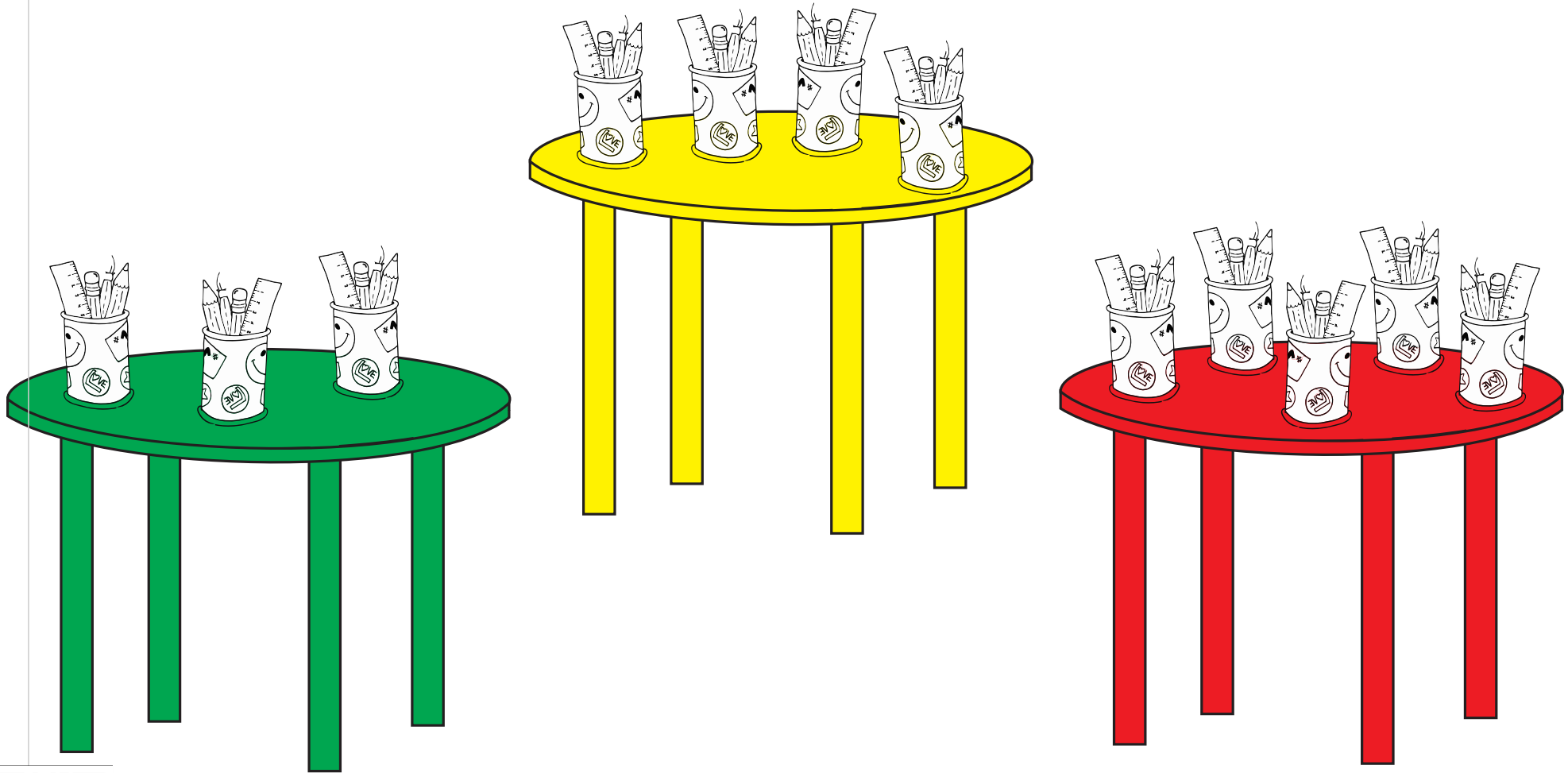

Colorea el grupo que tiene 5 elementos.

©Copyright www.materialdeaprendizaje.com

Ficha para inicial - 3 años

Autor: Jenniffer Germosen

Fecha:

Formación de cantidades

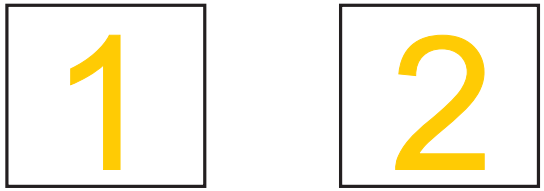

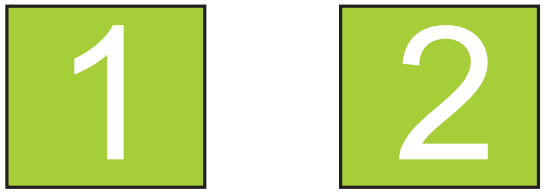

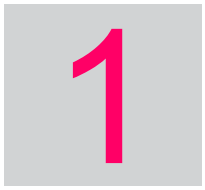

Desglosa y pega los recortables de números y completa la escena.

©Copyright www.materialdeaprendizaje.com

Recortable de la ficha formación de cantidades

3

3 4

2 3 4 5

Ficha para inicial - 3 años

Autor: Jenniffer Germosen

Fecha:

Serie numérica del 1 al 5

Recorta y pega la cantidad de huevos de pascua que se pide en cada recuadro.

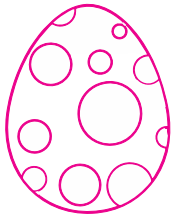

3

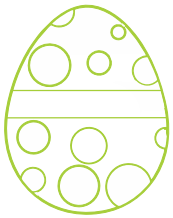

4

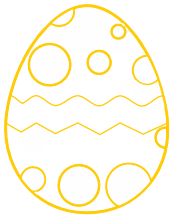

5

©Copyright www.materialdeaprendizaje.com

inicial tres años

Recortable de la ficha series numéricas

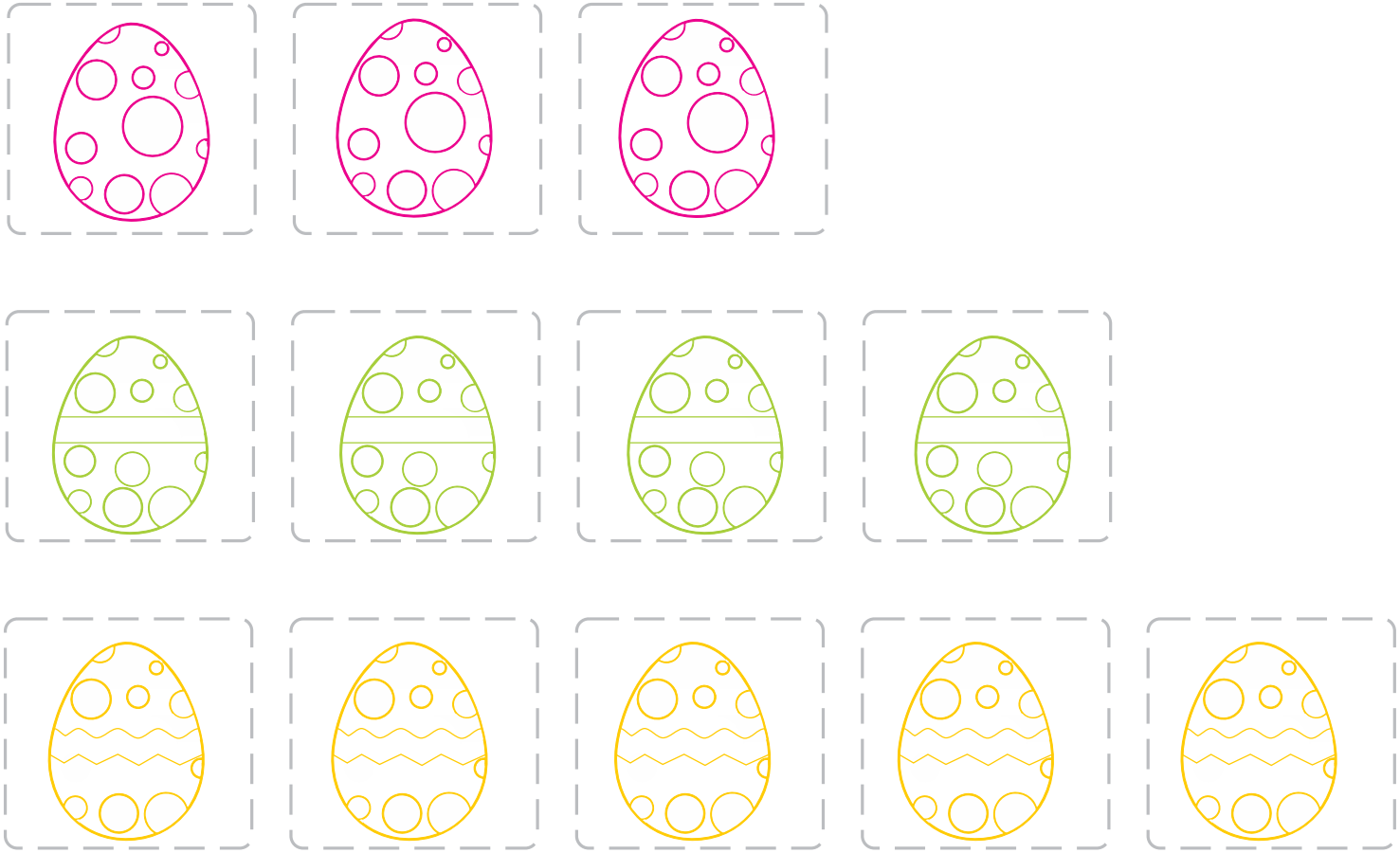

Ficha para inicial - 3 años

Autor: Jenniffer Germosen

Fecha:

Representación de cantidades del 1 al 5

Recorta las tiras y cuenta las pelotas que hay en cada una. Luego, ordénalas y pégalas.

©Copyright www.materialdeaprendizaje.com

inicial tres años

Recortable de la ficha representación de cantidades del 1 al 5

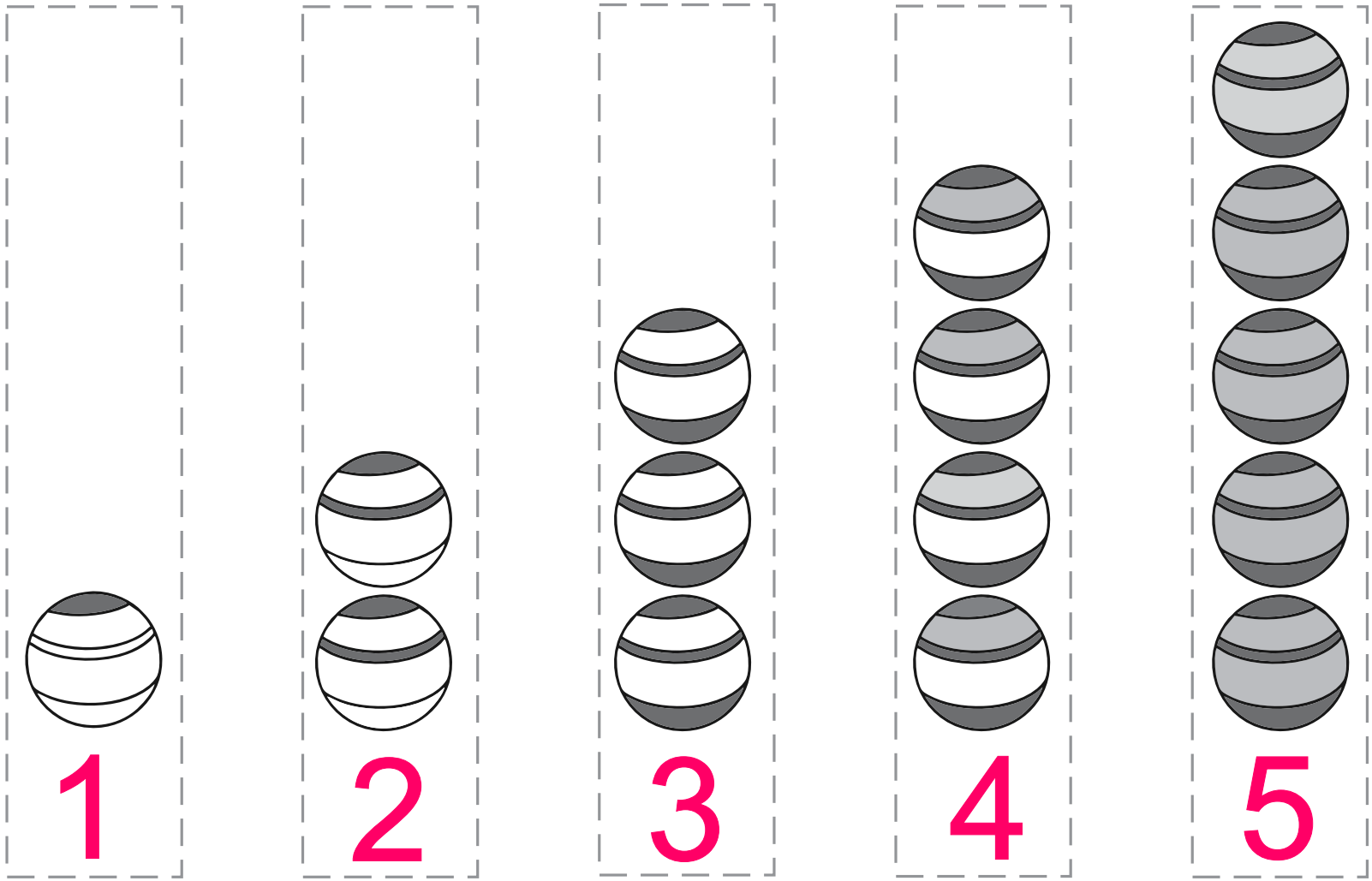

Ficha para inicial - 3 años

Autor: Jenniffer Germosen

Fecha:

Representación de cantidades del 1 al 5

Recorta y pega los lápices que faltan, según la cantidad que se indica.

2

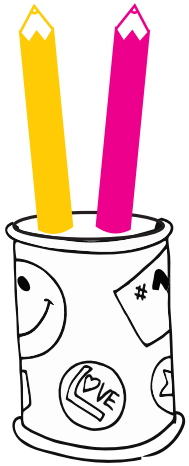

1

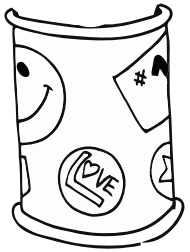

4

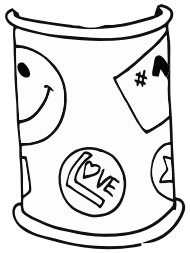

3

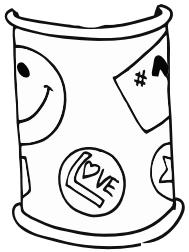

5

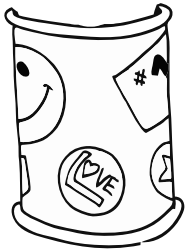

©Copyright www.materialdeaprendizaje.com

inicial tres años

Recortable de la ficha representación de cantidades del 1 al 5

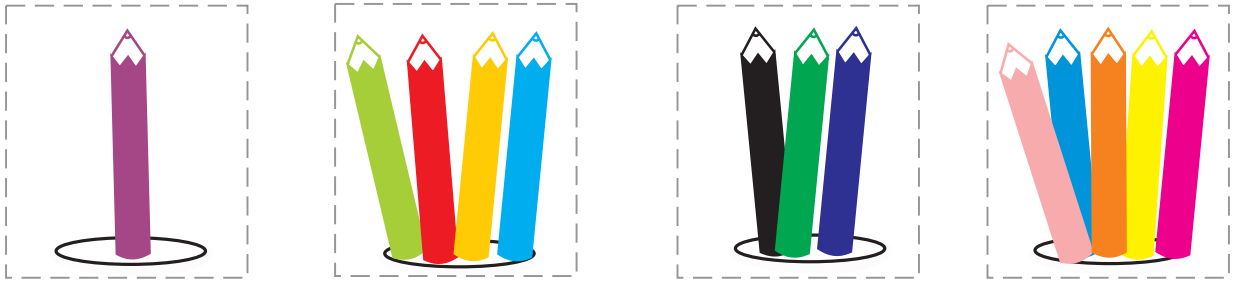

Ficha para inicial - 3 años

Autor: Jenniffer Germosen

Fecha:

Agregar

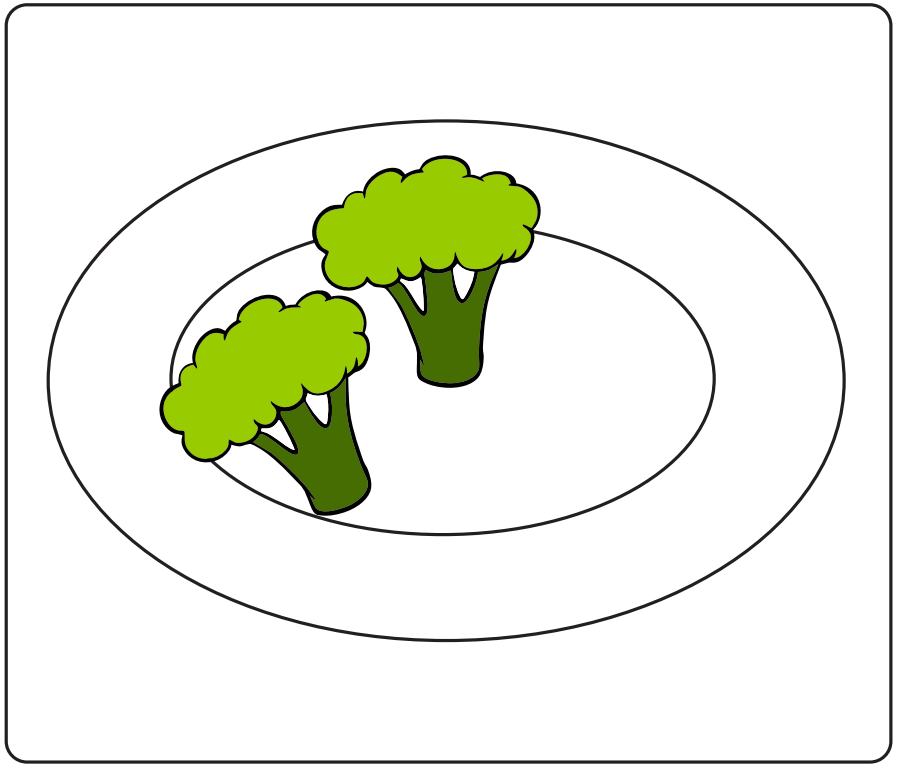

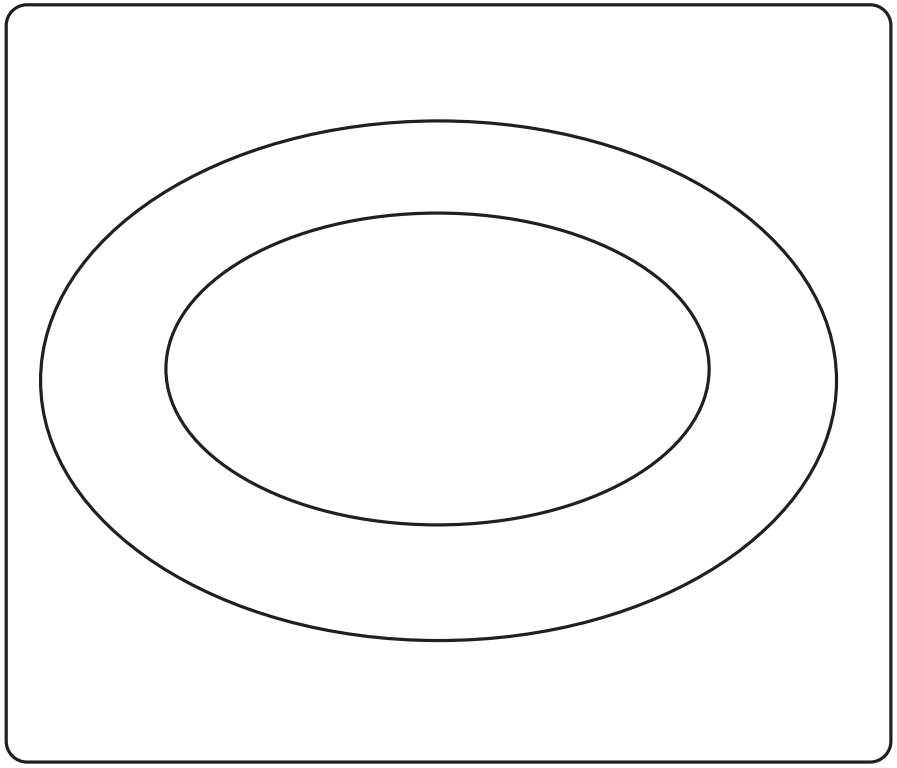

Recorta y pegala cantidad de brócoli que haga falta para llenar el plato que está vacío.

Tengo dos trozos de brocoli en mi plato y mamá agrega uno más, ¿Cuántos tengo ahora?

©Copyright www.materialdeaprendizaje.com

Recortable de la ficha agregar (1)

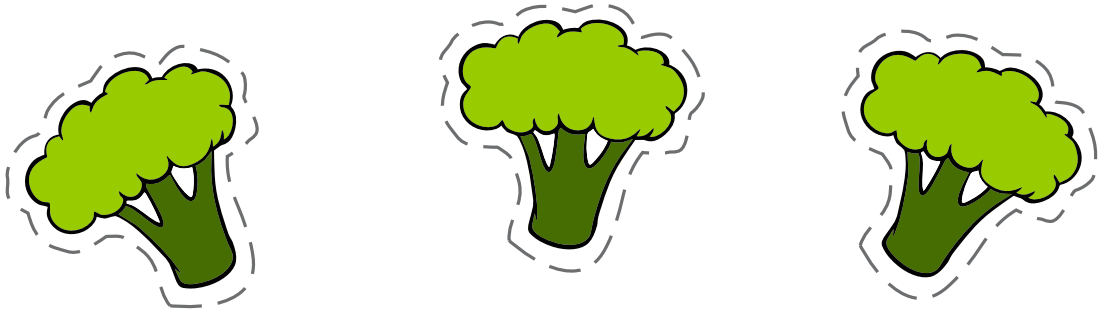

Ficha para inicial - 3 años

Autor: Jenniffer Germosen

Fecha:

Agregar

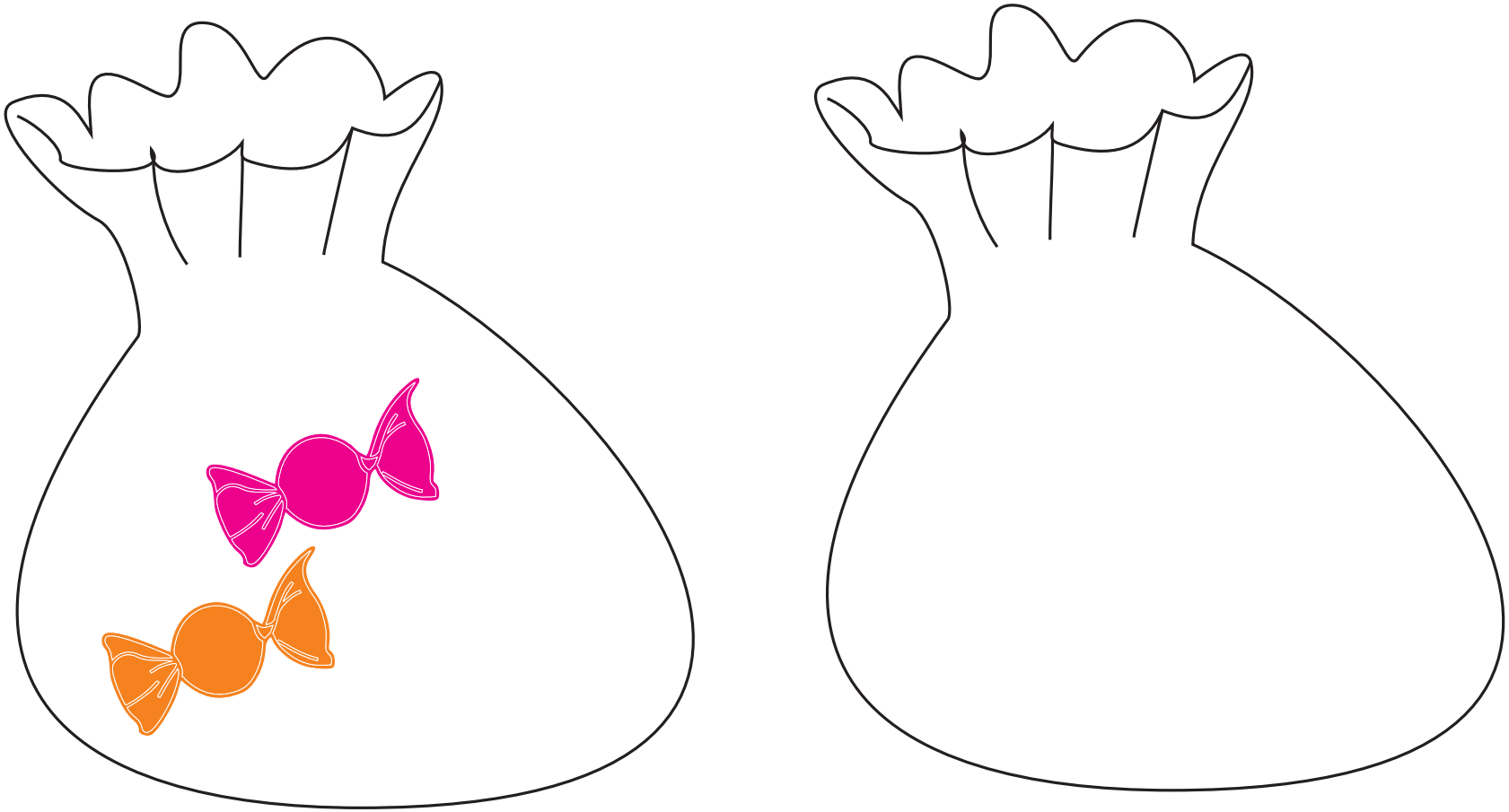

Recorta y pega la cantidad de caramelos que haga falta para completar la bolsa que está vacía.

Tengo dos caramelos en una bolsa y mi hermana me regala 2 más. ¿Cuántos tengo ahora?

©Copyright www.materialdeaprendizaje.com

Recortable de la ficha agregar (2)

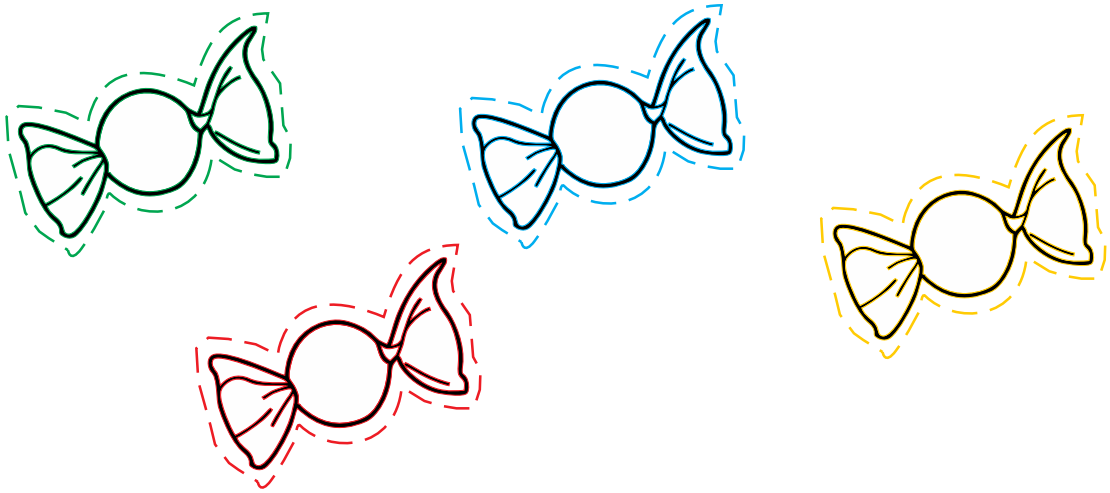

Ficha para inicial - 3 años

Autor: Jenniffer Germosen

Fecha:

Agregar

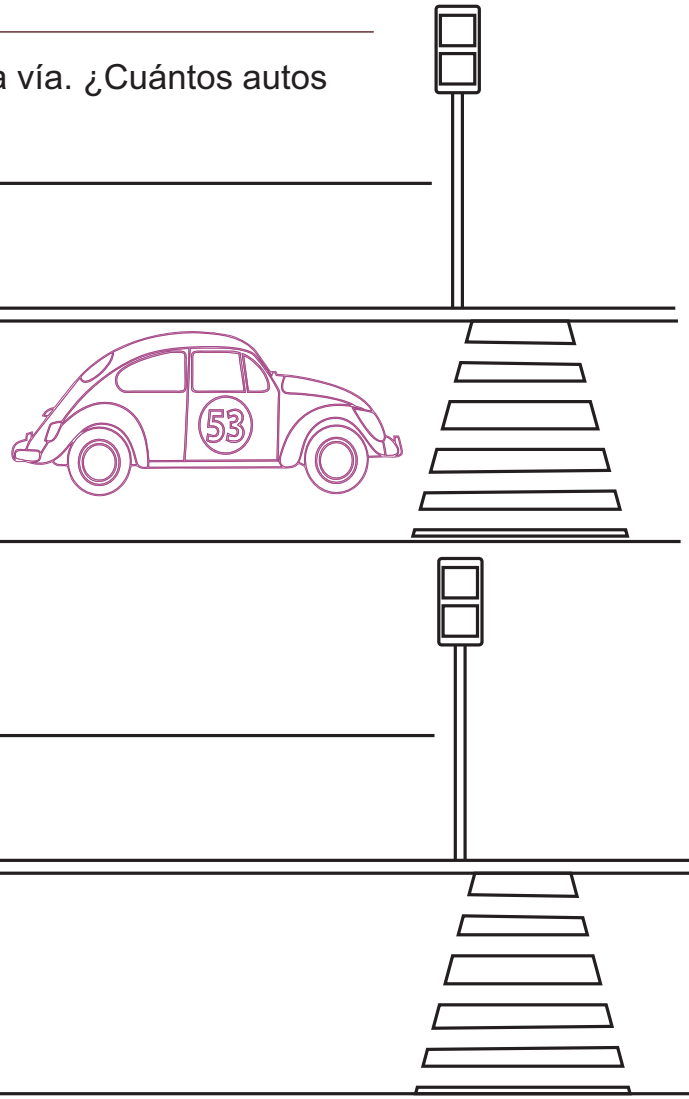

Hay un auto estacionado en la primera vía, y cuatro más en la segunda vía. ¿Cuántos autos tenemos ene total? Recorta y pega los que hagan falta.

Lógico matemática

©Copyright www.materialdeaprendizaje.com

inicial tres años

Recortable de la ficha agregar (3)

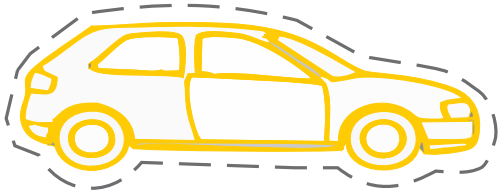

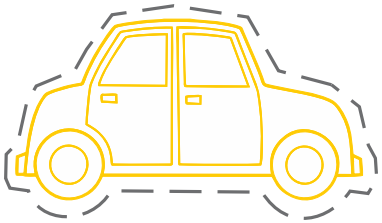

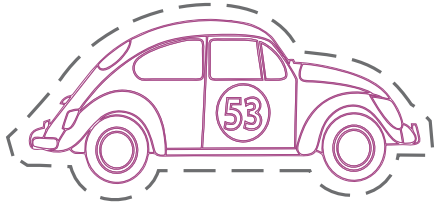

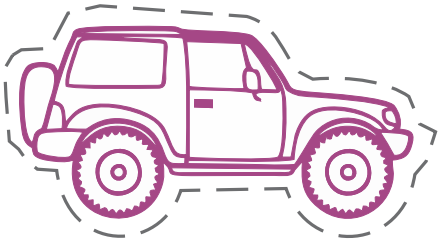

Ficha para inicial - 3 años

Autor: Jenniffer Germosen

Fecha:

Agregar

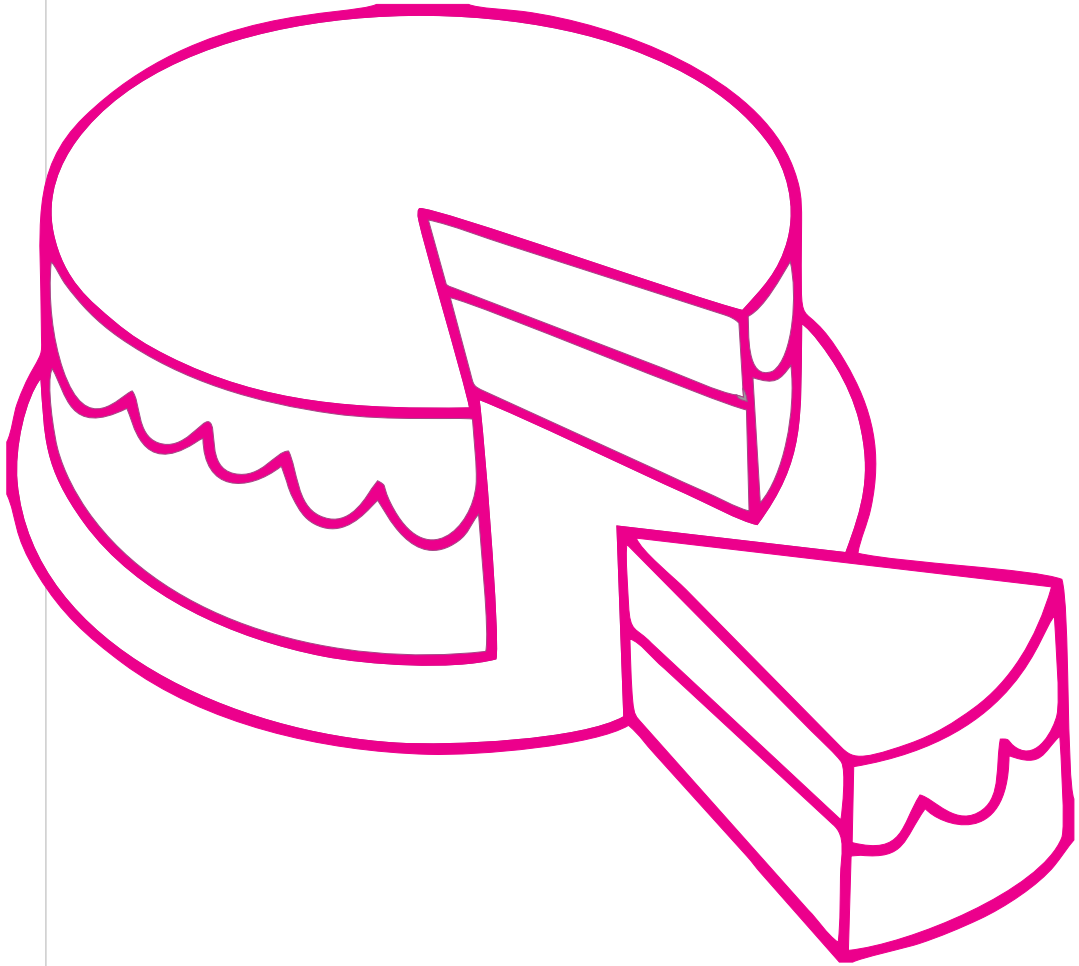

Recorta y pega la cantidad de pedazos de pastel que hagan falta para completar la escena.

Si mamá corta un pedazo de pastel para mi y cuatro pedazos de paste para mis amigos.
¿Cuántos pedazos de pastel cortó mamá?

©Copyright www.materialdeaprendizaje.com

Recortable de la ficha agregar (4)

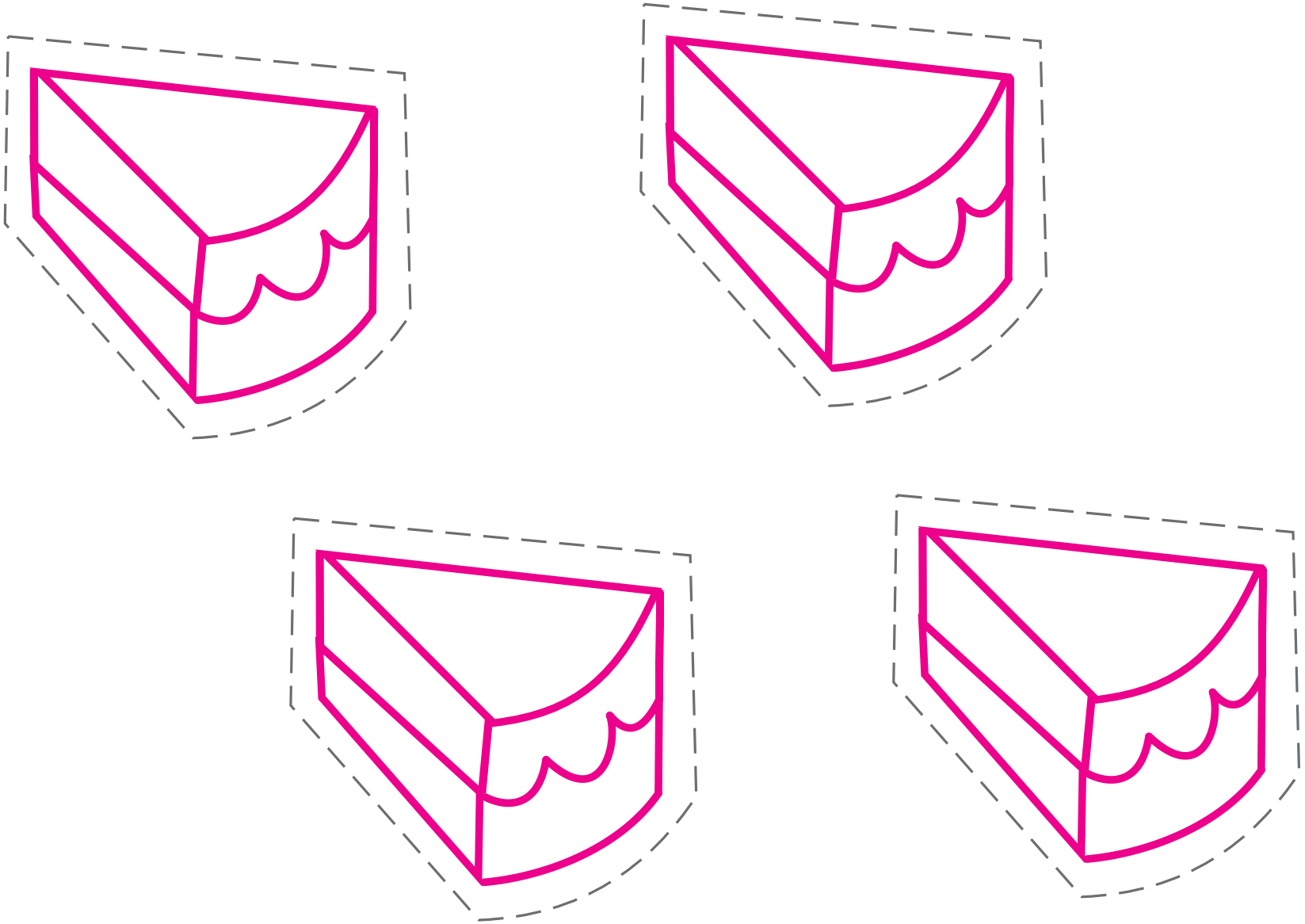

Ficha para inicial - 3 años

Autor: Jenniffer Germosen

Fecha:

Dentro - fuera

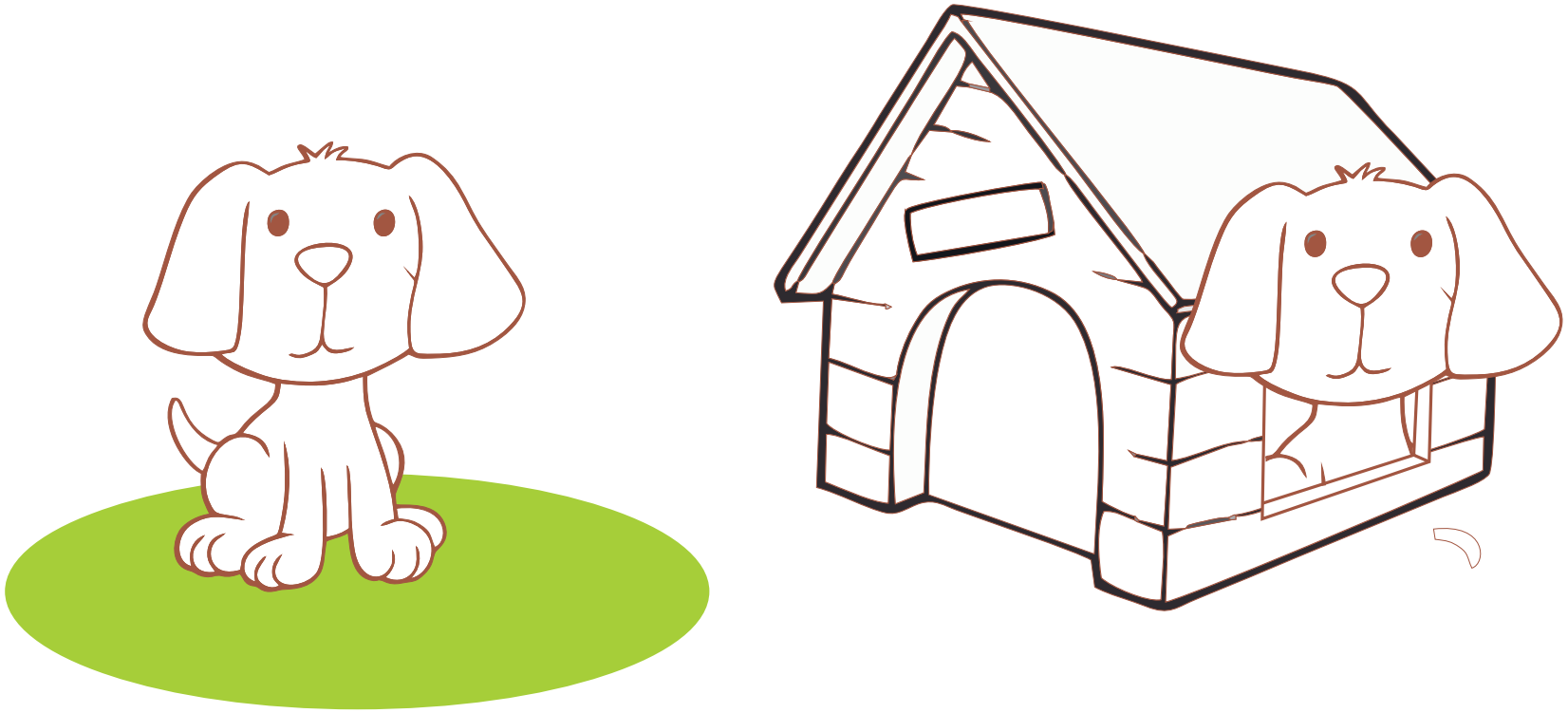

Colorea el perrito que está fuera de la casita y marca con un aspa el que está dentro.

©Copyright www.materialdeaprendizaje.com

Ficha para inicial - 3 años

Autor: Jenniffer Germosen

Fecha:

Dentro - fuera

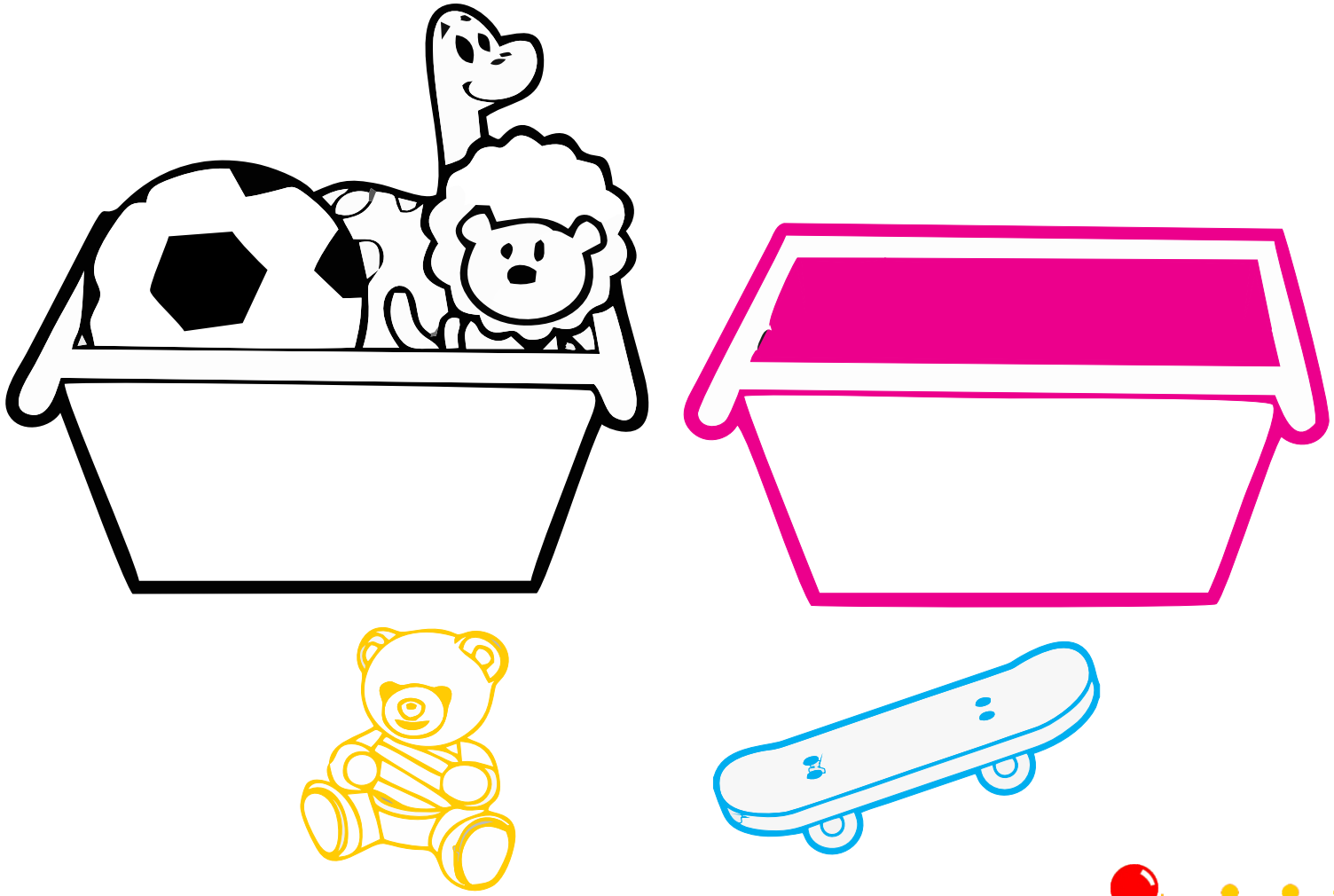

Colorea los juguetes que están fuera de la caja.

©Copyright www.materialdeaprendizaje.com

inicial tres años

Ficha para inicial - 3 años

Autor: Jenniffer Germosen

Fecha:

Arriba - abajo

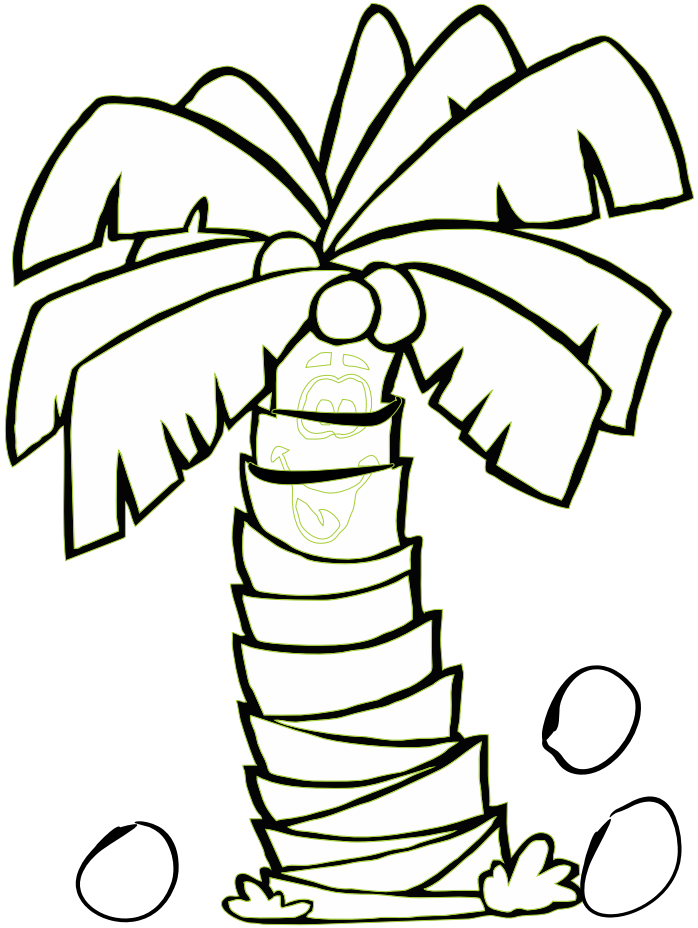

Encierra los cocos que están encima de la palmera y colorea los que están debajo.

©Copyright www.materialdeaprendizaje.com

Ficha para inicial - 3 años

Autor: Jenniffer Germosen

Fecha:

Arriba - abajo

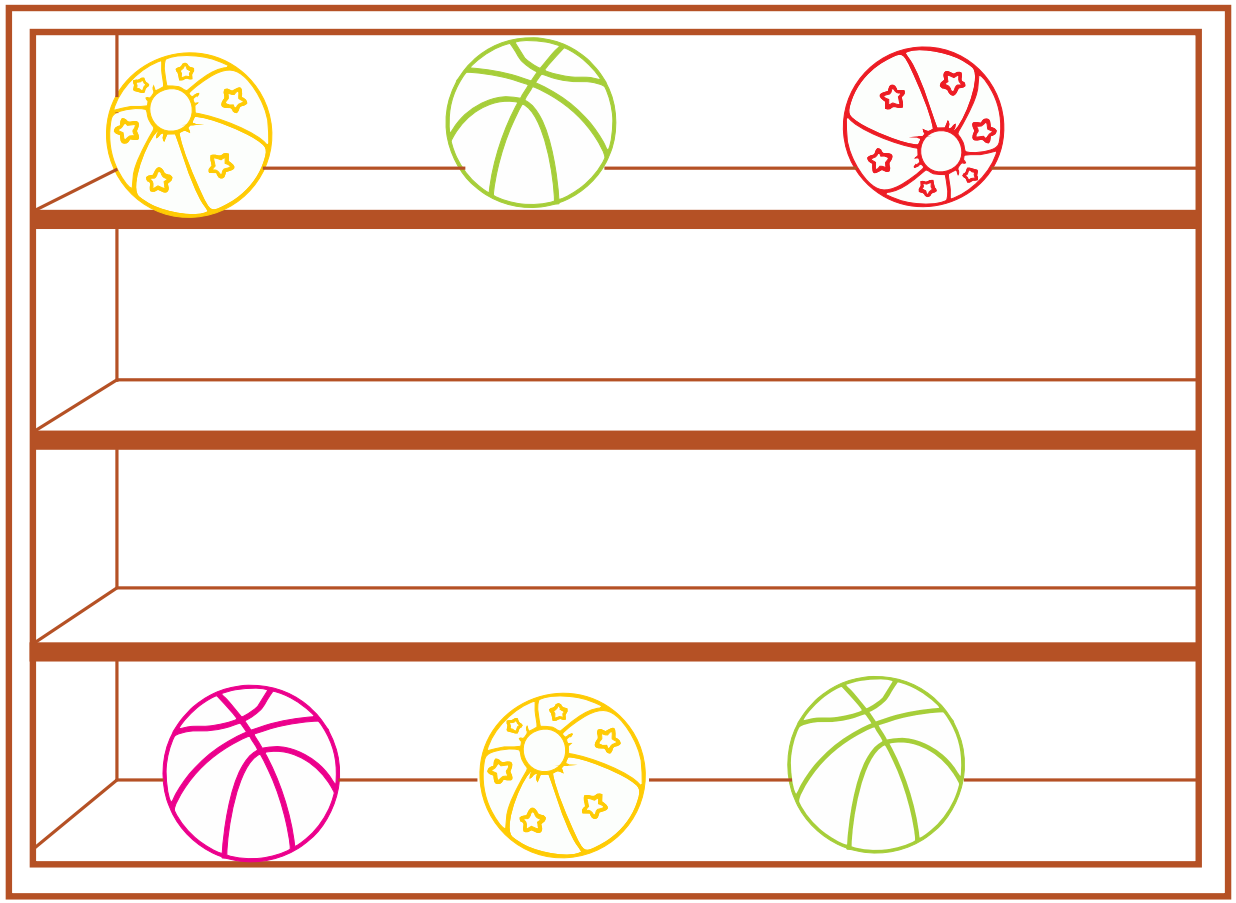

Punza las pelotas que están en la parte de arriba del estante y marca con una cruz las que están en la parte de abajo.

©Copyright www.materialdeaprendizaje.com